小学数学第一册第四单元“认识物体和图形”学习评价试卷（A）

一、直接写出下面各题的得数。

2－1＝	1＋3＝	2＋2＝	3－3＝	1＋1＝	3＋1＝
4＋1＝	3－2＝	3－0＝	0＋5＝	0－0＝	3－0＝
5－3＝	4－3＝	0＋0＝	5－1＝	1＋2＝	2＋3＝

二、数一数，填一填。

1、

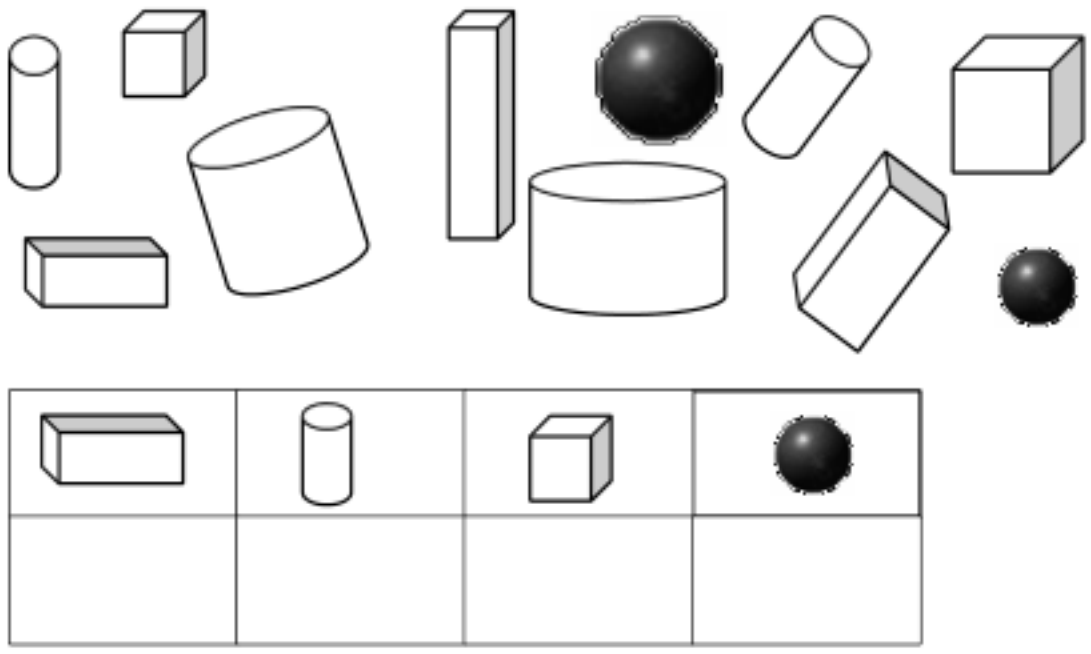

2、

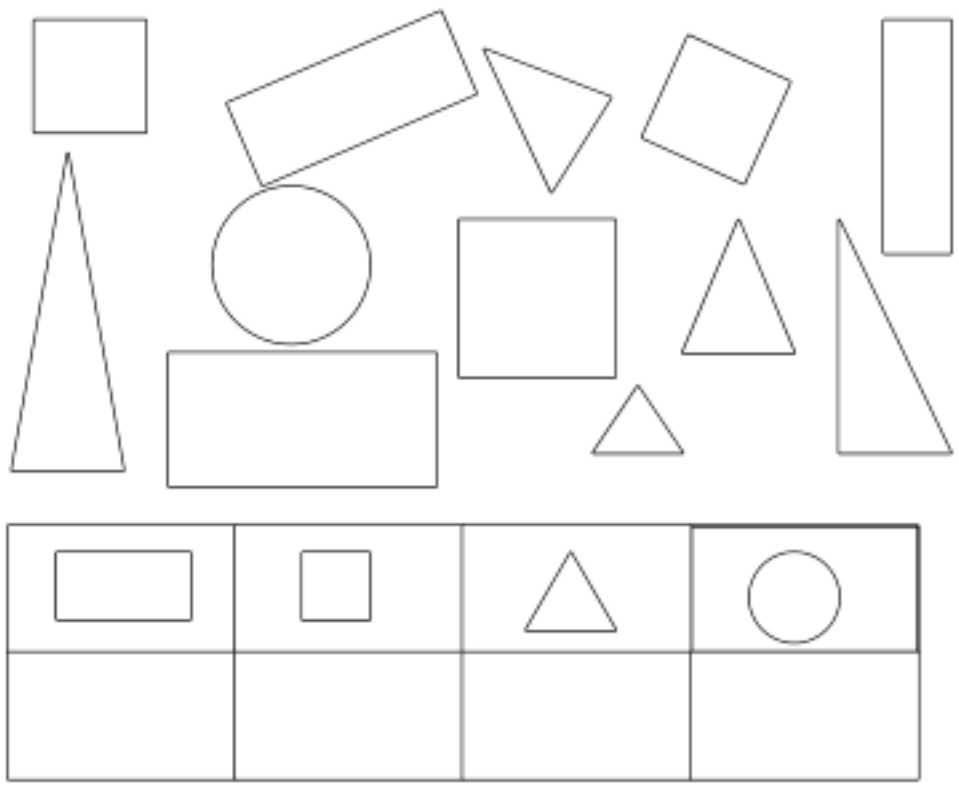

三、连一连。

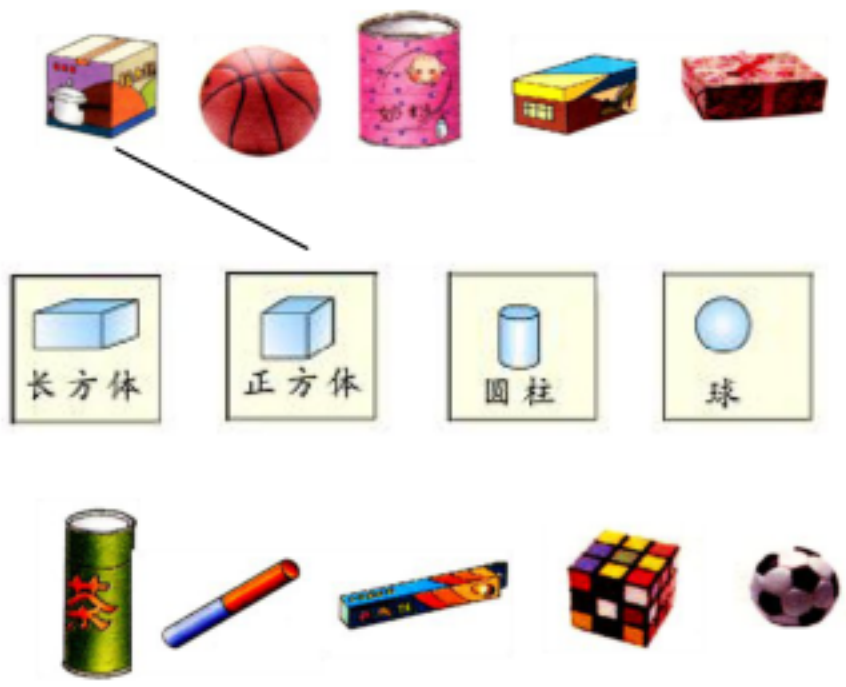

参考答案

一、**2－1＝1　　1＋3＝4　　2＋2＝4　　3－3＝0　　1＋1＝2　　3＋1＝4**

4＋1＝5　　3－2＝1　　3－0＝3　　0＋5＝5　　0－0＝0　　3－0＝0

5－3＝2　　4－3＝1　　0＋0＝0　　5－1＝4　　1＋2＝3　　2＋3＝5

二、1.

3	**4**	**2**	**2**

2.

3	**3**	**5**	**1**

三、

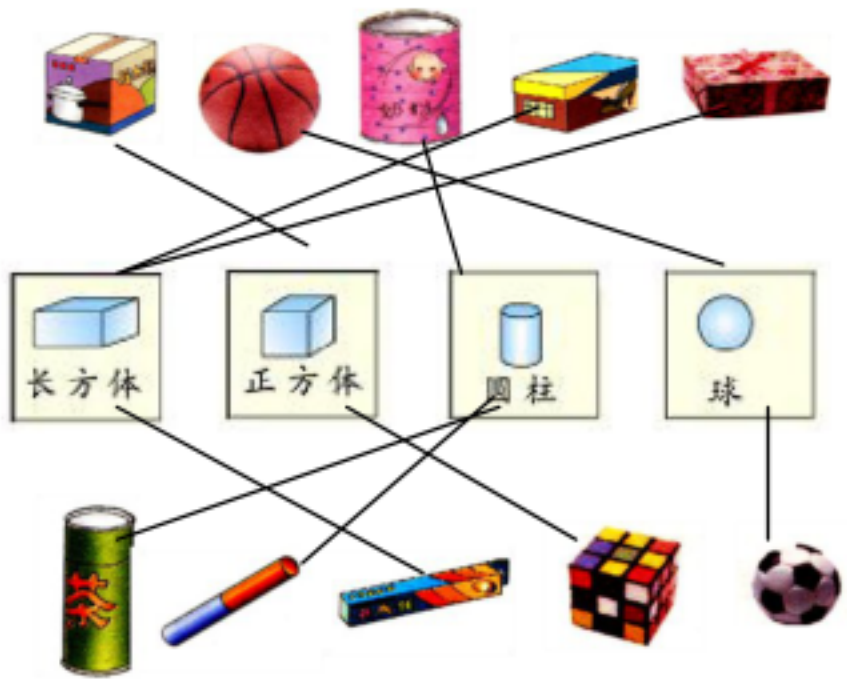

精心整理资料，感谢使用！

VV99.net

免费文档下载